Nome_____ Data_____

Notas Enarmônicas II

Complete esses exercícios.

1.

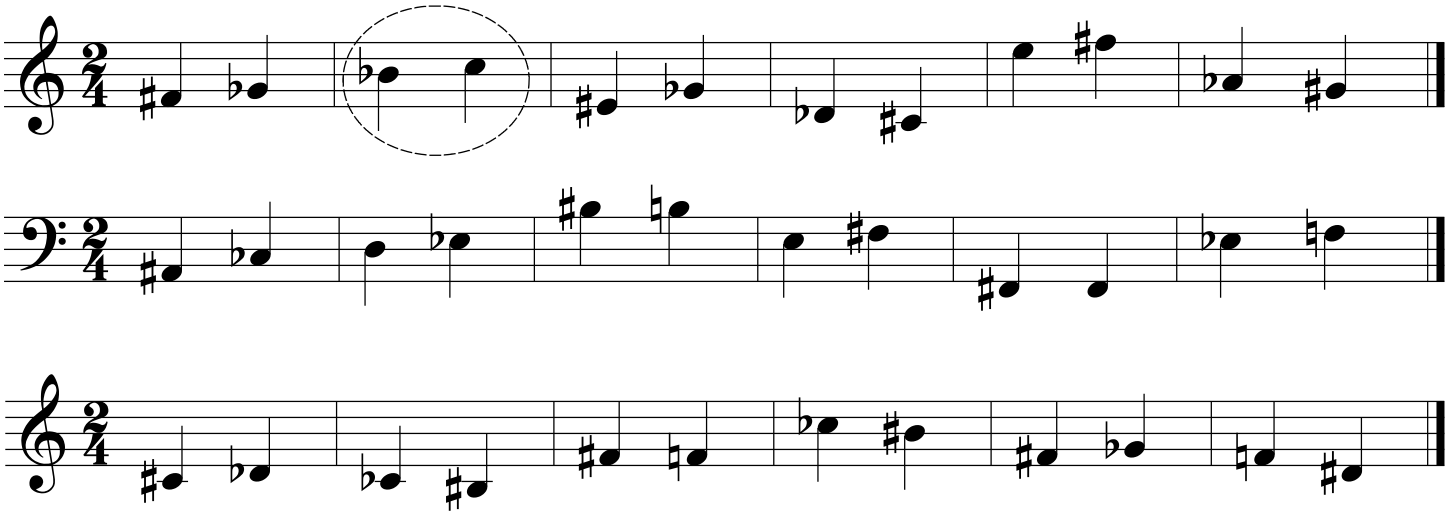

Circule os compassos nos quais as notas *não* são enarmonicamente equivalentes.

2. Identifique essas canções familiares.

Nome da canção _____

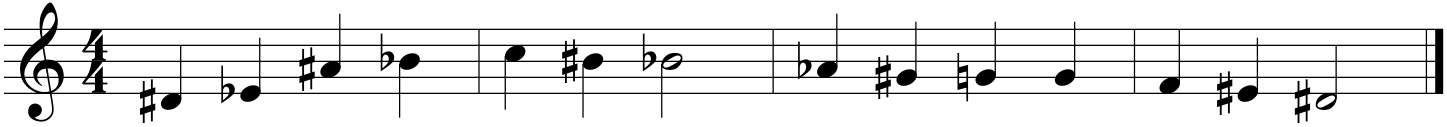

Nome da canção _____

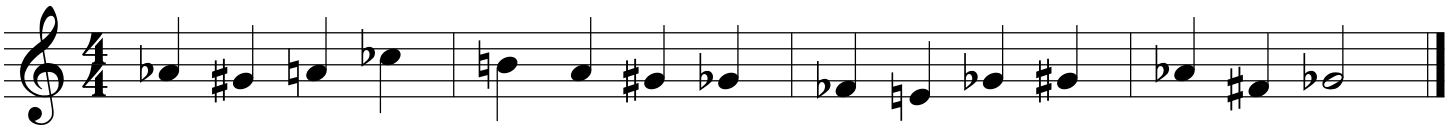

Nome da canção _____

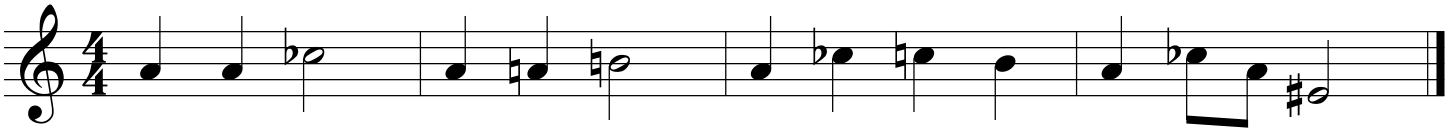

Nome da canção _____

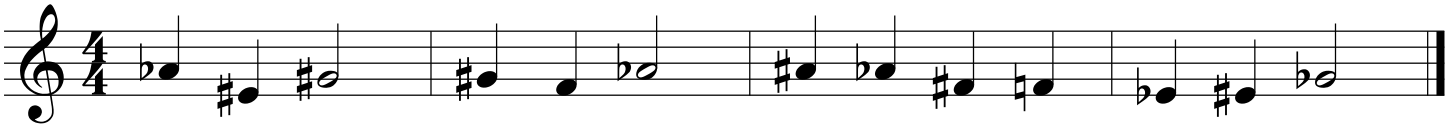

Finale® Worksheets, Copyright © 2009 by MakeMusic, Inc.
MakeMusic grants permission to duplicate this worksheet for non-profit, educational use only, provided each copy includes this copyright notice.
Copies may not be sold or included in any materials offered for sale to the general public.